Verliefde getallen

Naam: _____

Deze cijfers zijn smoorverliefd. Ze maken samen altijd 10.

Zet jij de cijfers in de juiste hokjes?

	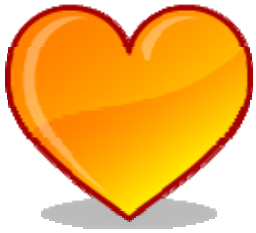	
	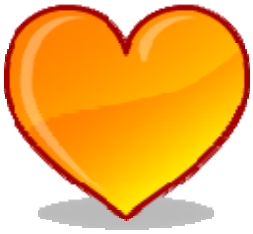	
	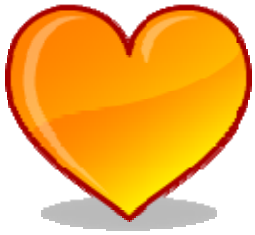	
	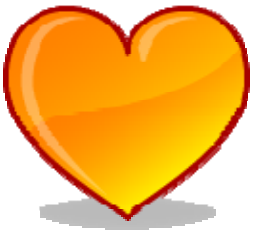	
	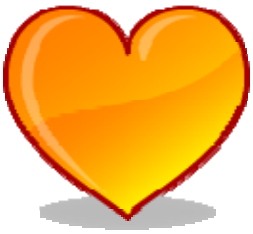	